«Мы задания решим, Цифроеда победим»

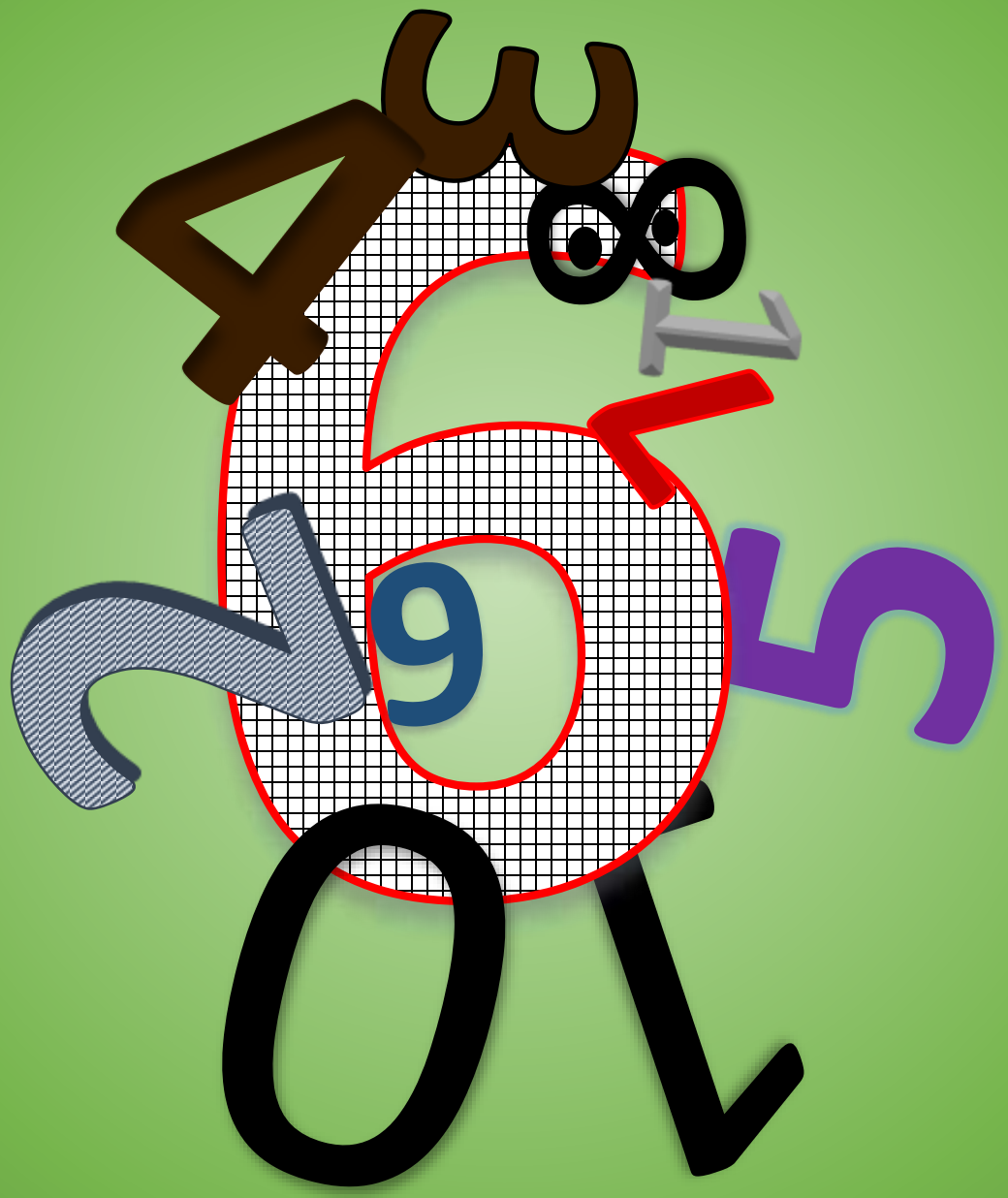
10
9
8
7
6
5
4

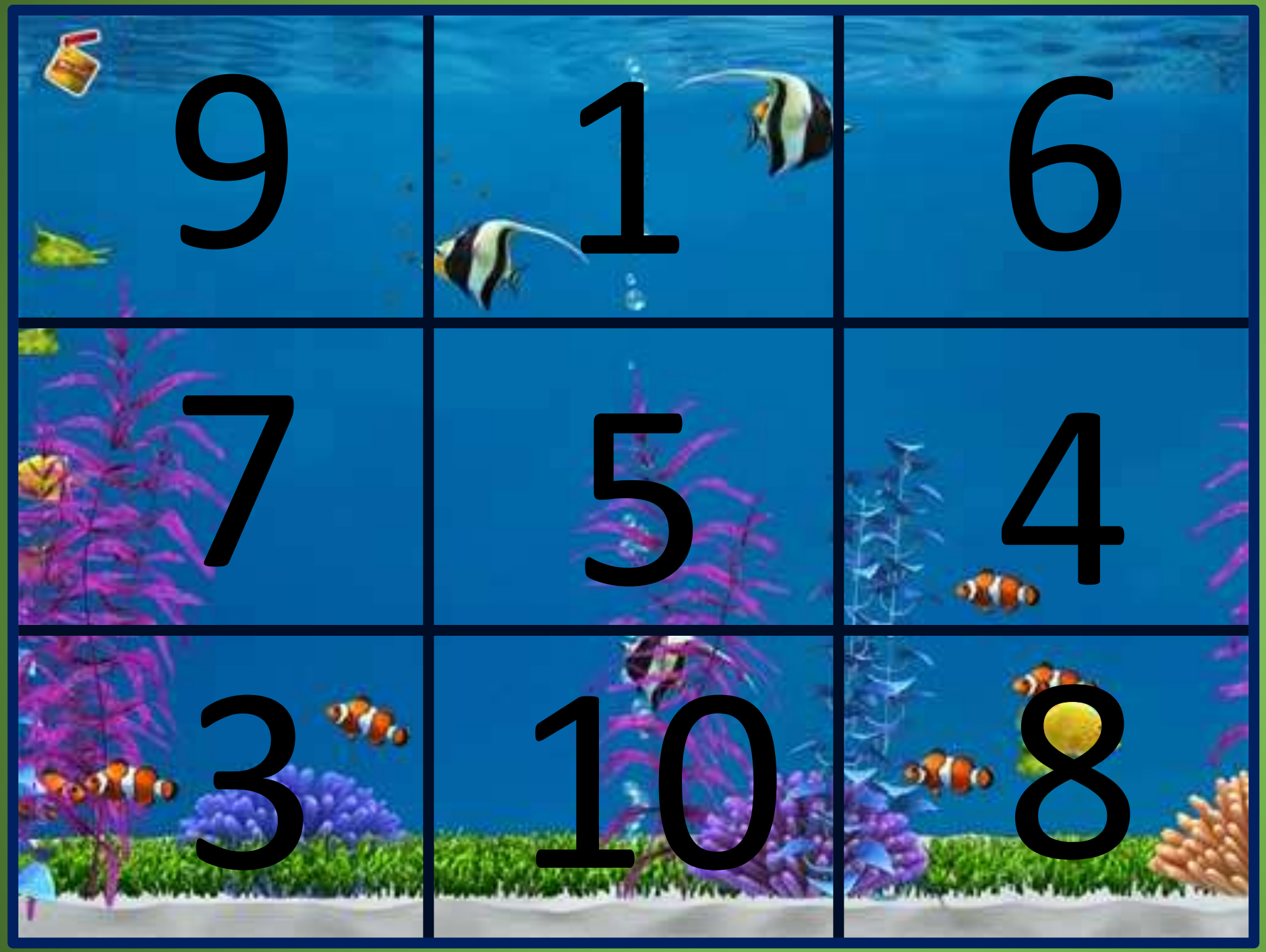

Уг[illegible]е, какой цифры нет в таблице?

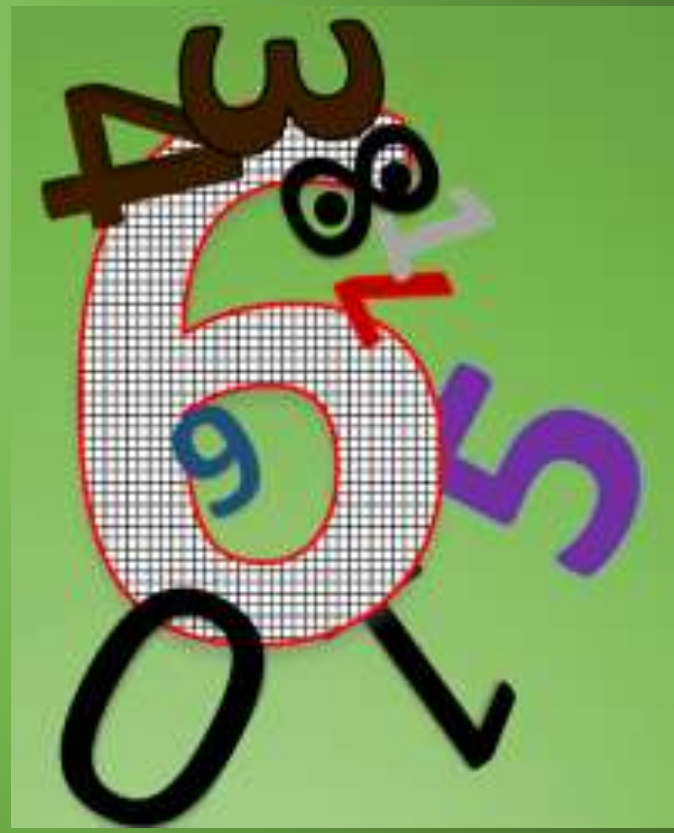

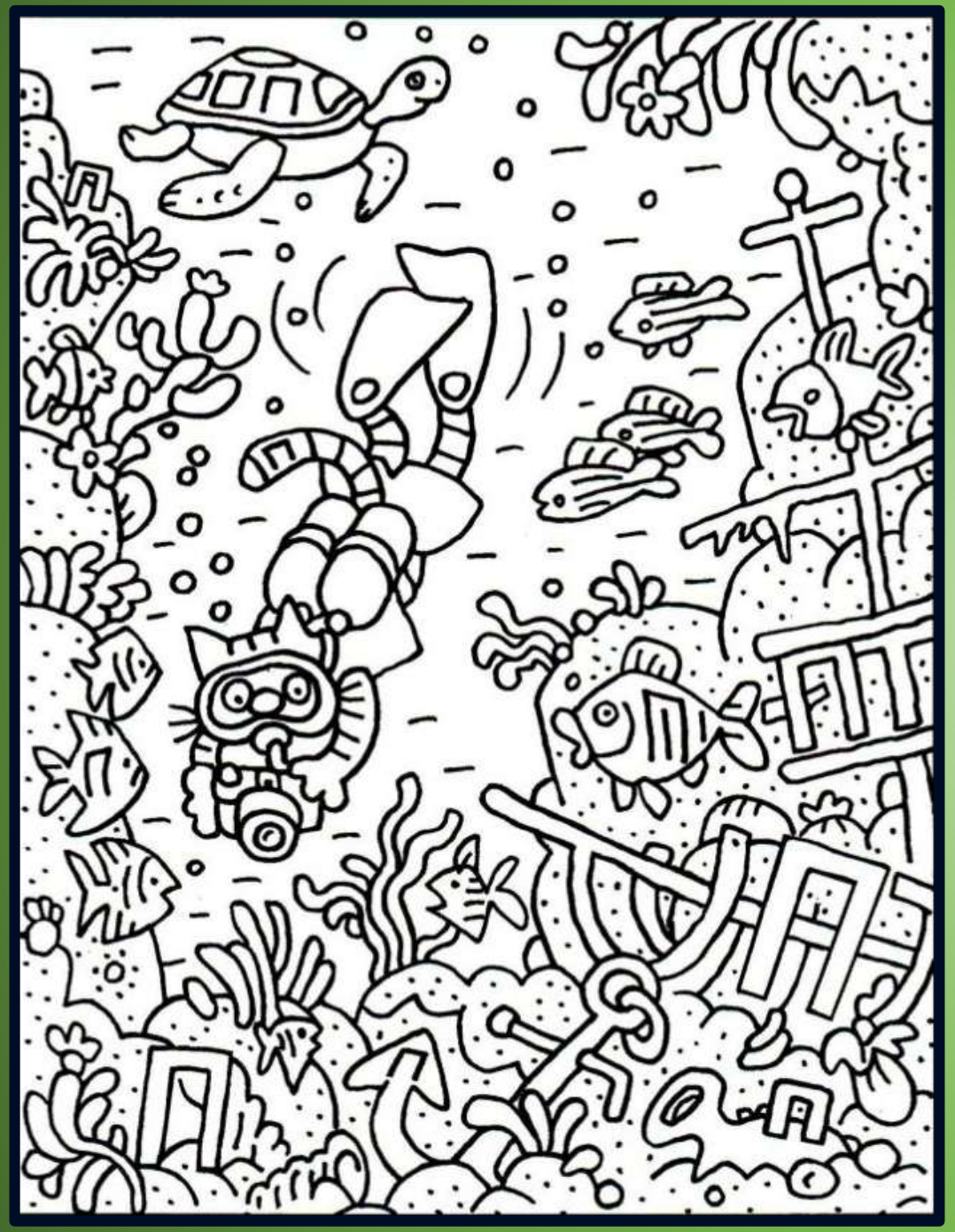

2

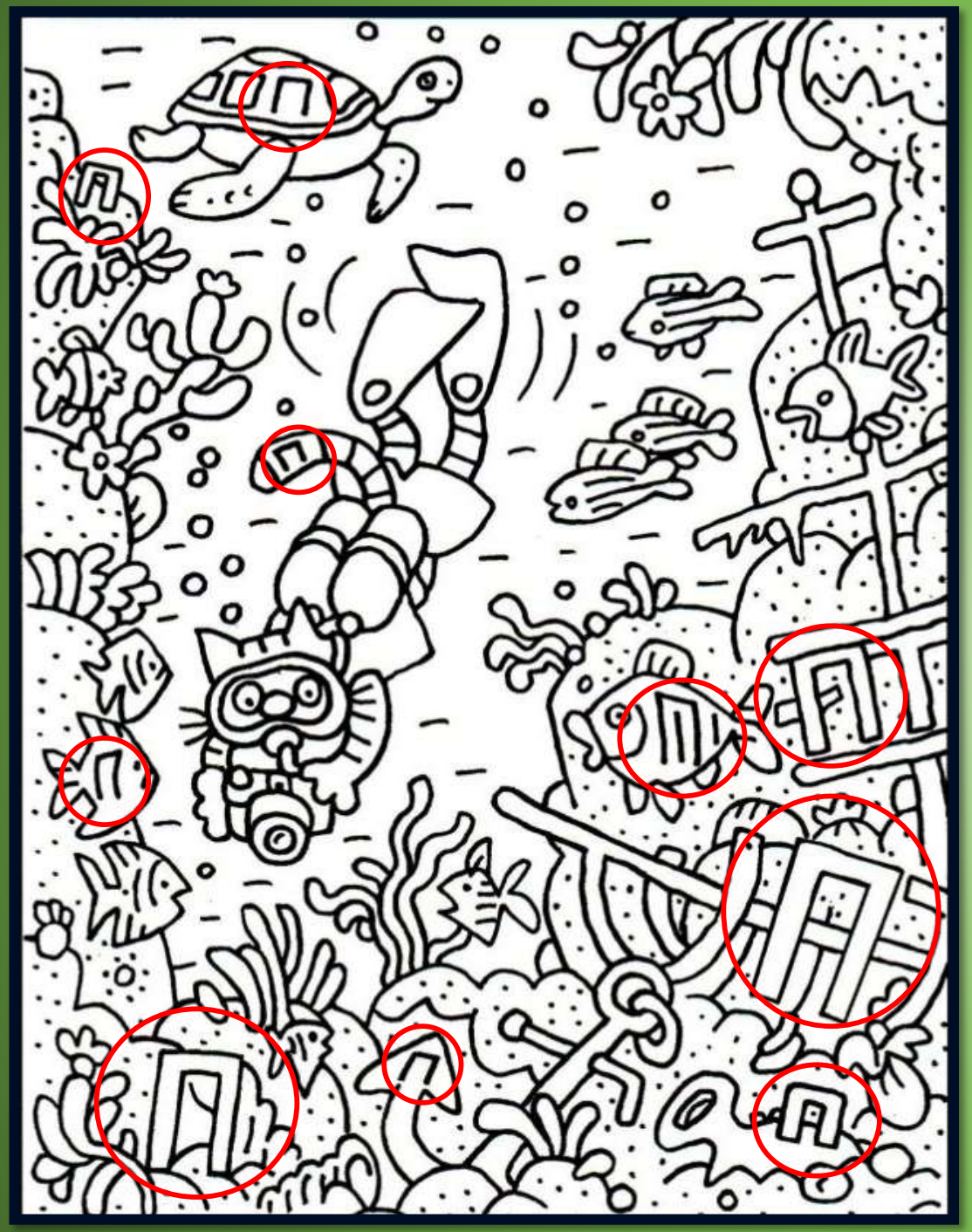

Найдите на рисунке спрятанные буквы «П». Сосчитайте сколько их получилось?

10

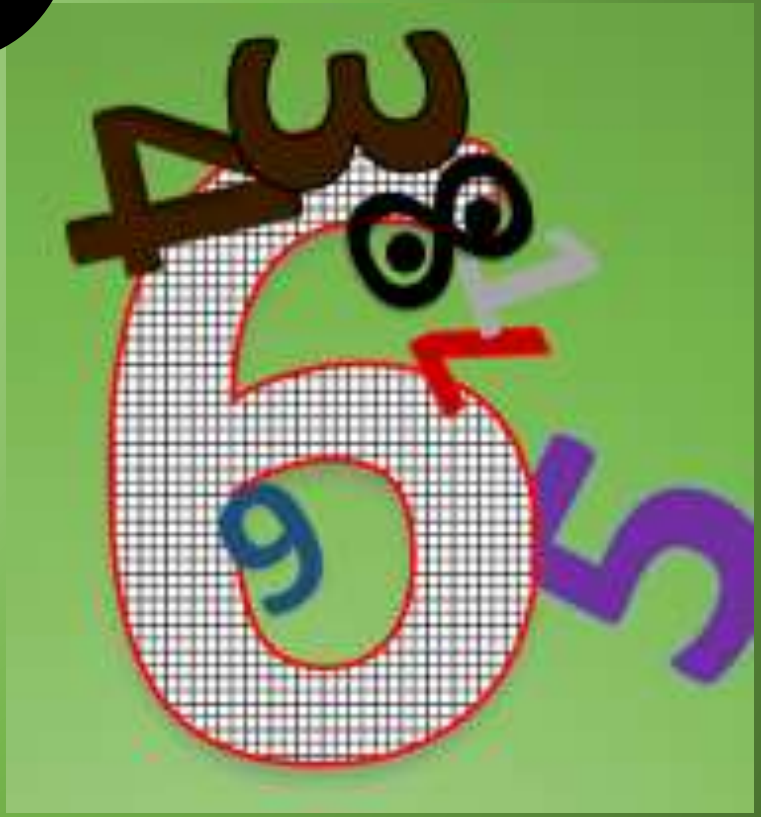

Составьте рыбку из палочек. Сколько палочек вам понадобилось?

9

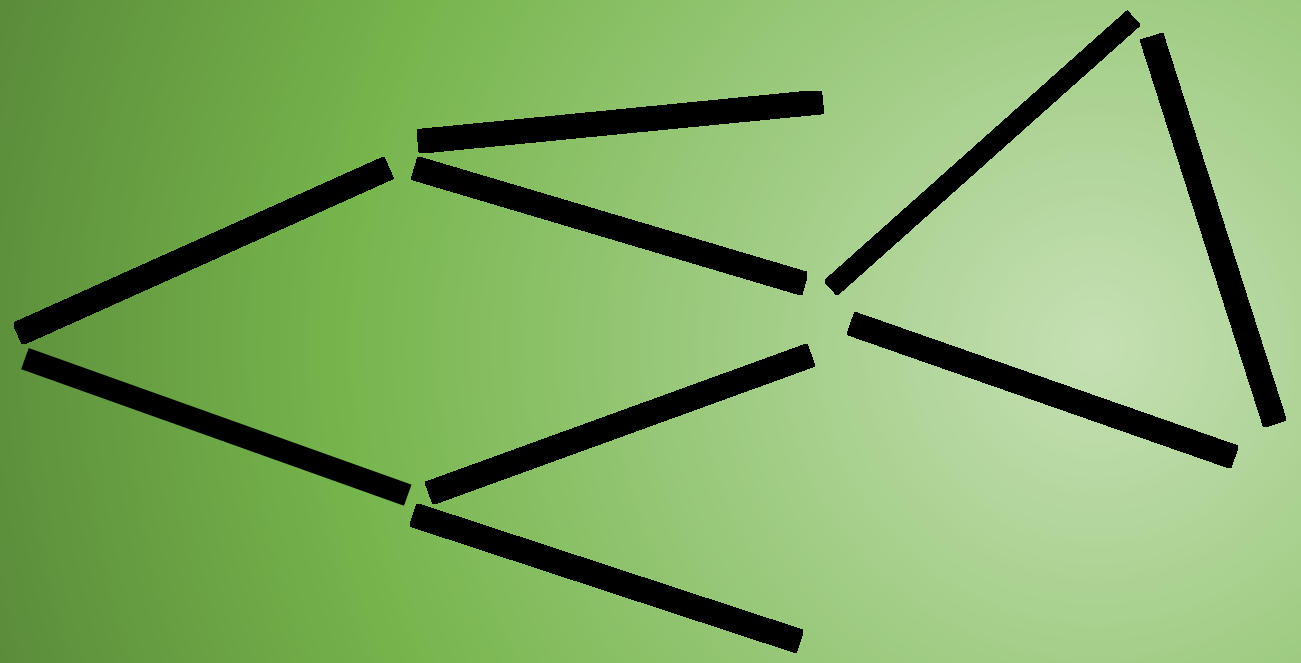

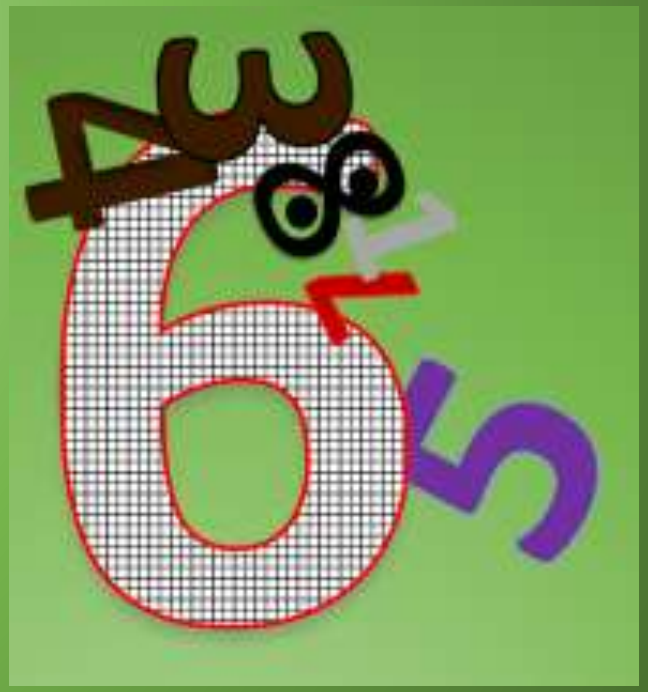

1.У какого числа соседи 3 и 5?

2. Сколько ножек у стола?

3. Сколько стен в нашем помещении?

4. Сколько колес у машины?

5. Сколько крыльев у стрекозы?

4

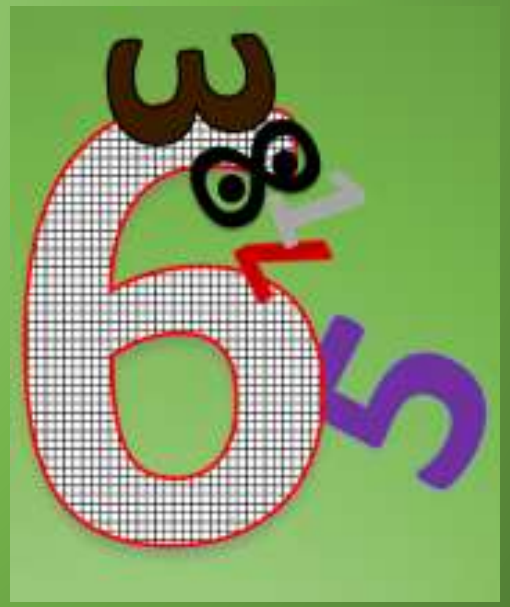

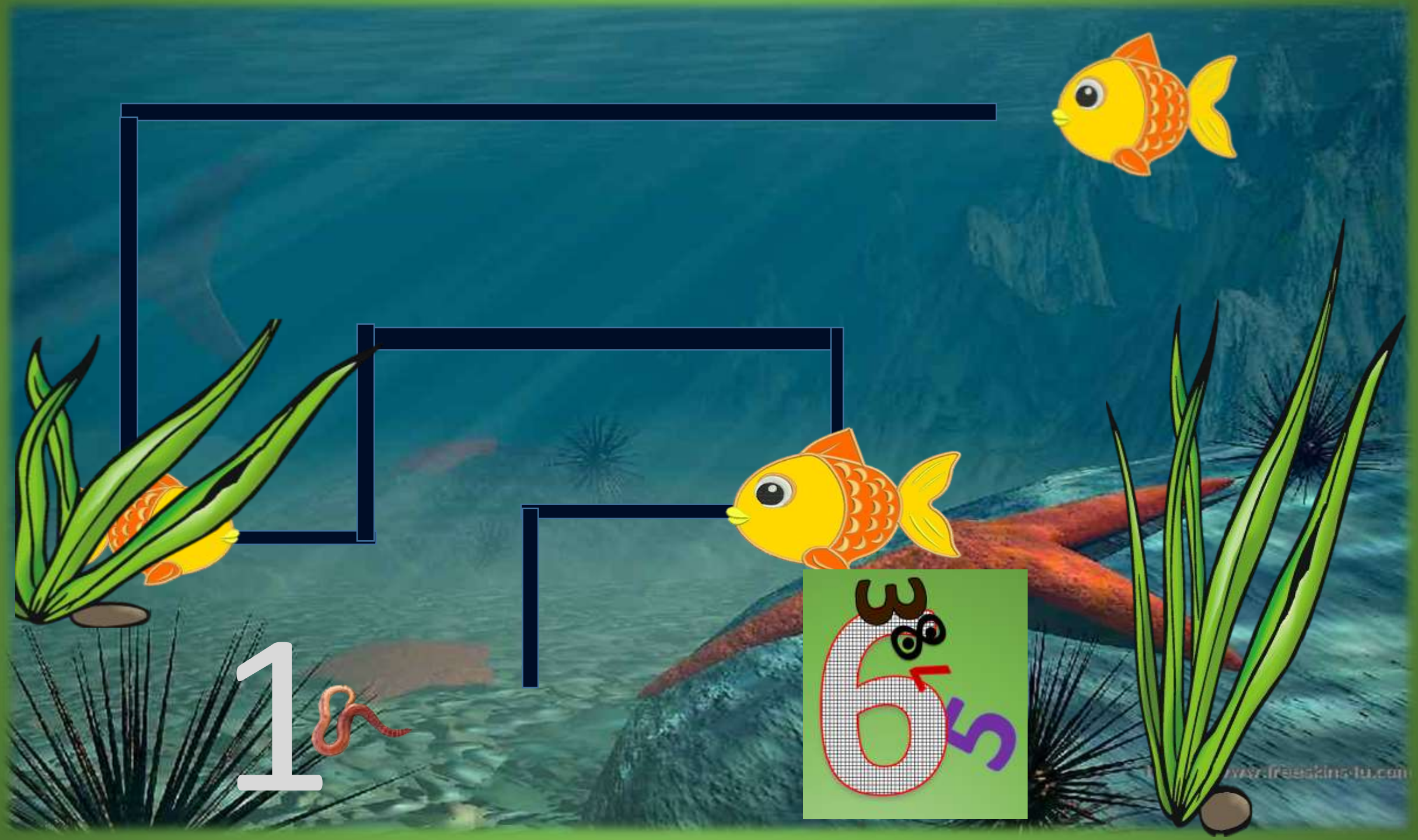
1

=	-	=	=	-	=
=	-	+	+	=	-
-	+	=	-	+	-
-	-	-	=	+	=
=	-	-	+	=	-
=	=	-	-	+	-
-	+	-	=	+	=
-	=	+	+	=	-
=	=	=	-	-	=

Раскрасьте клеточки со знаком «+».
Какая цифра у вас получилась?

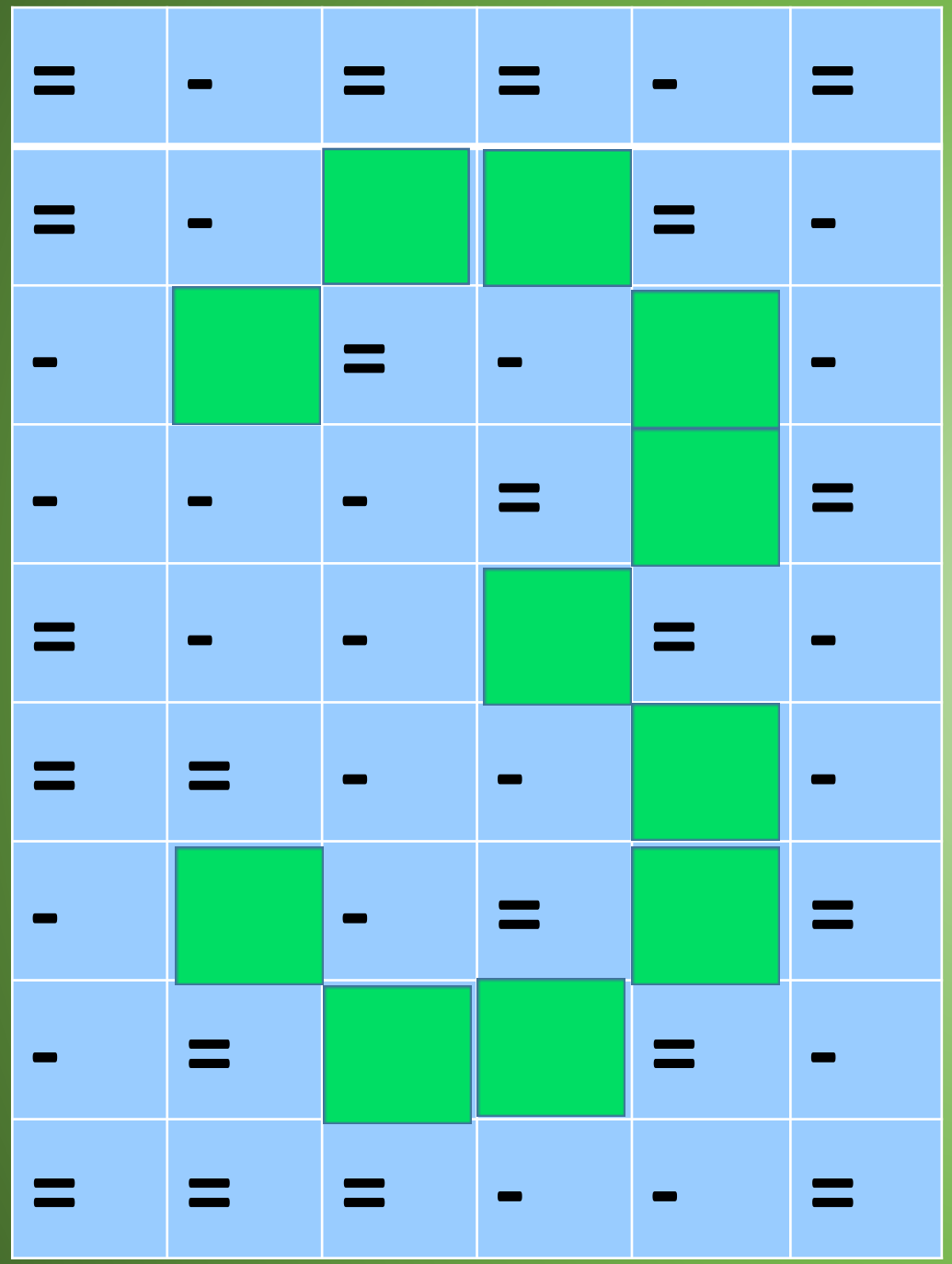

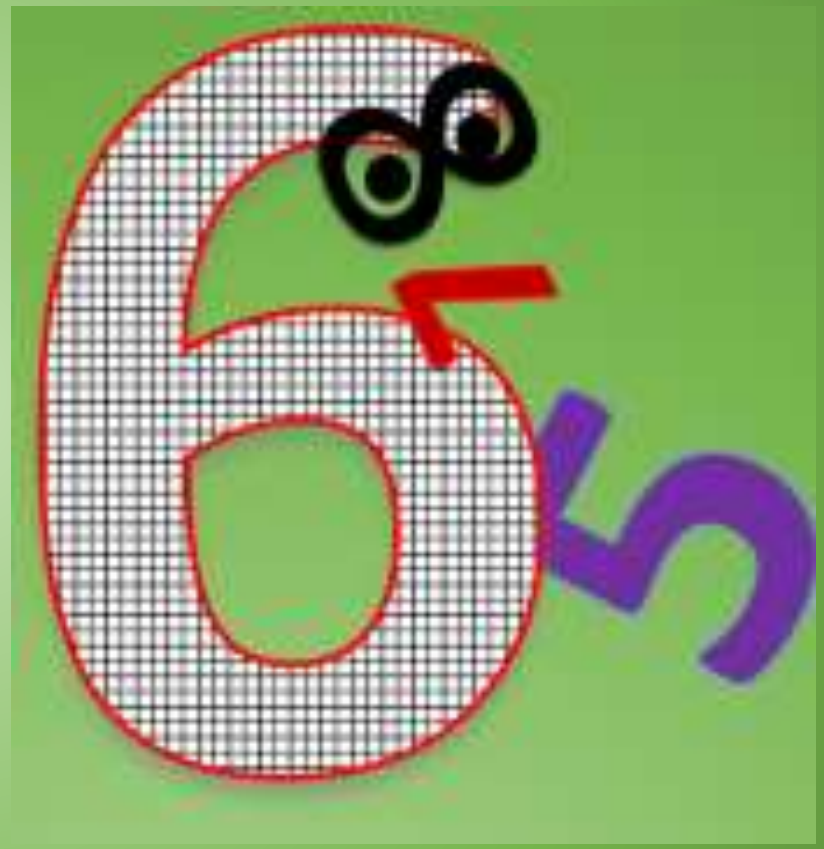

Составьте цифру из геометрических фигур у которых нет углов.

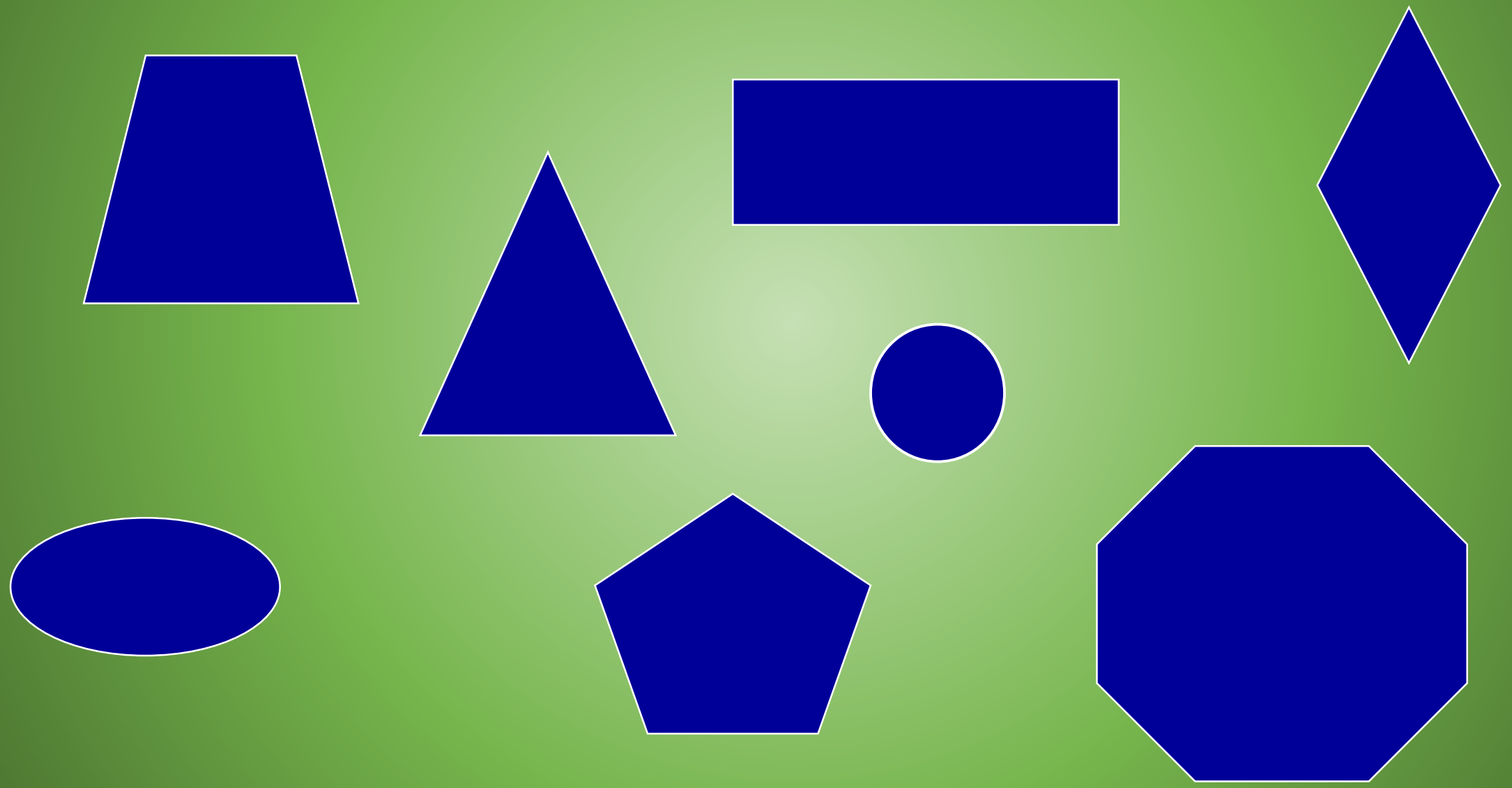

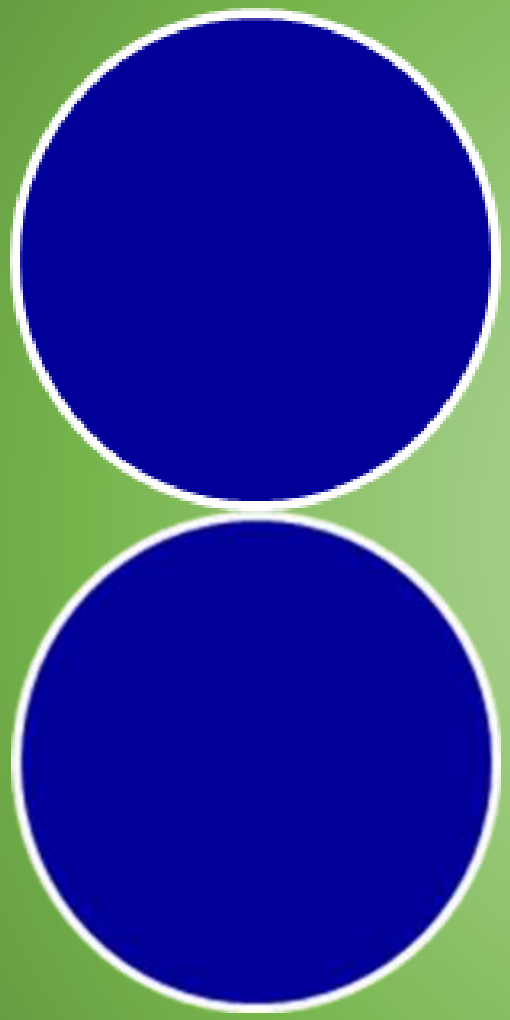

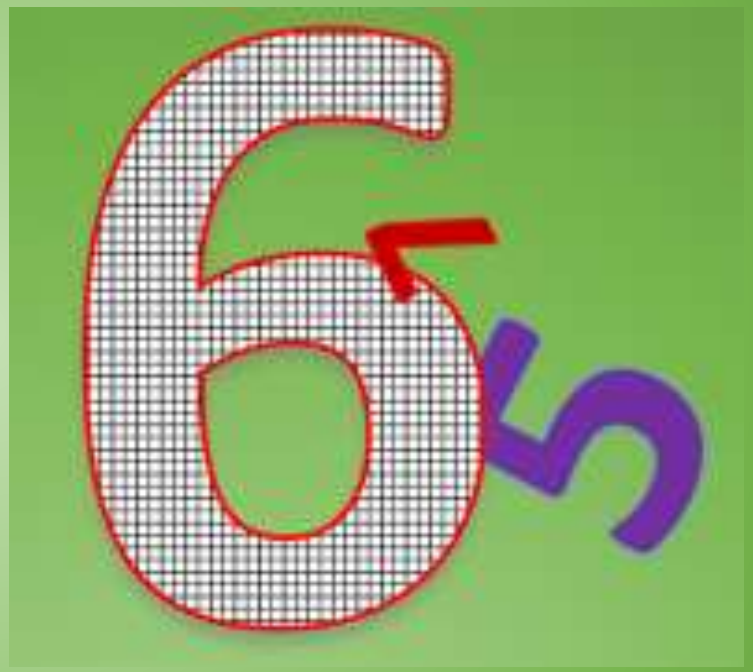

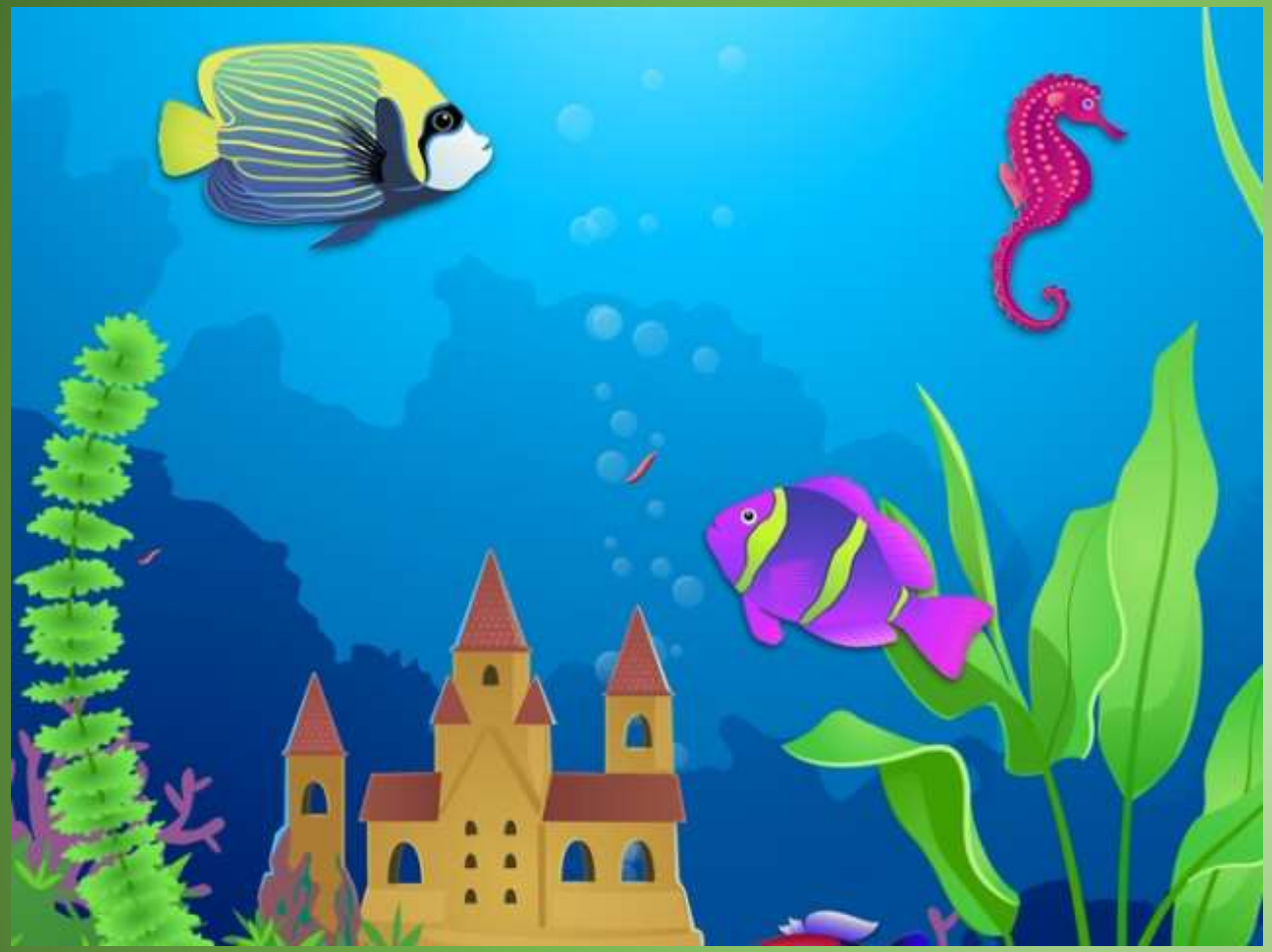

ЗАДАЧА

В аквариуме у Георгия плавало две рыбки. Папа подарил ему еще 5 рыбок. Сколько рыбок у Георгия в аквариуме?

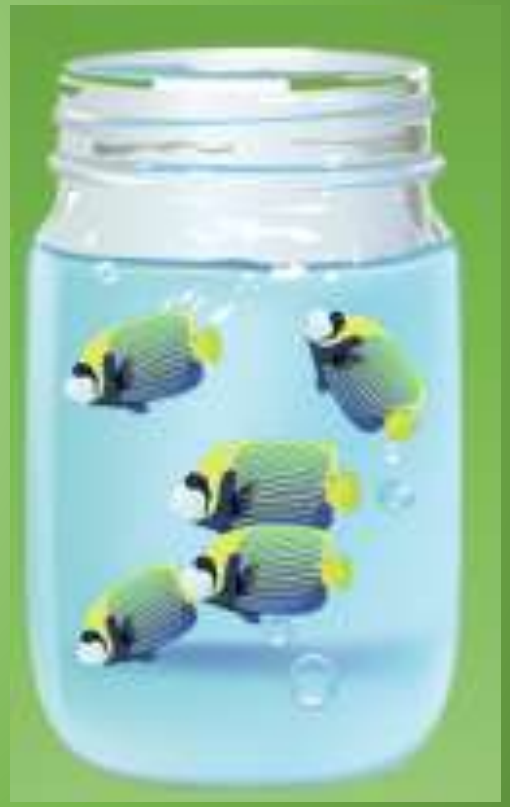

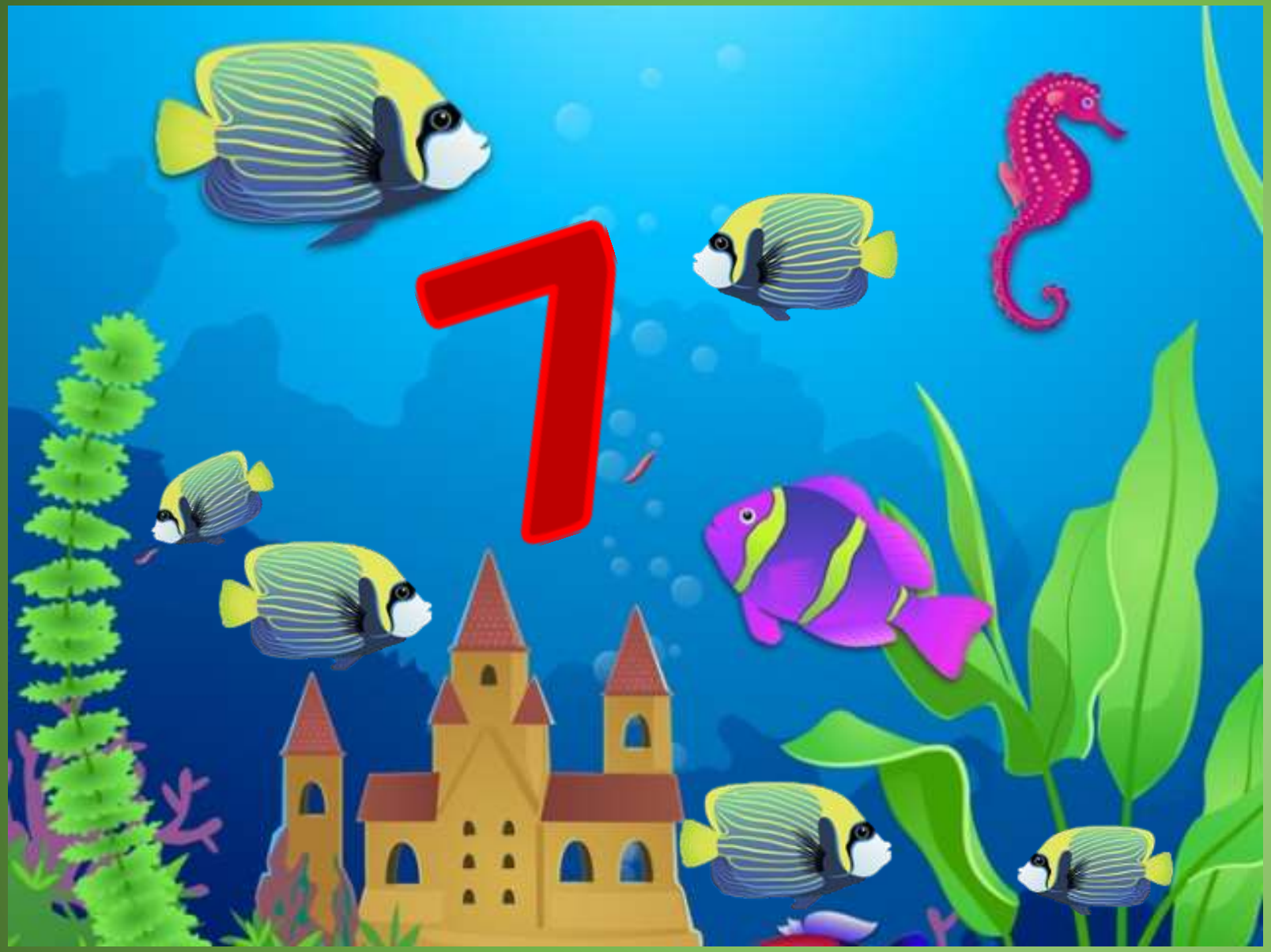
7

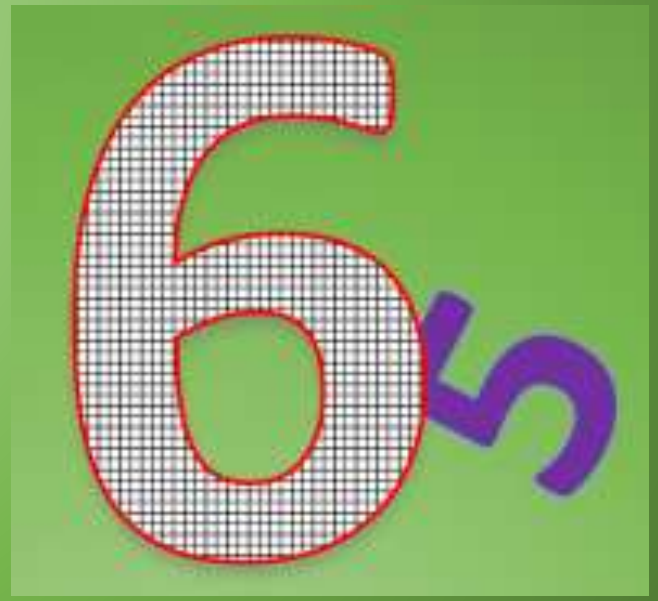
6

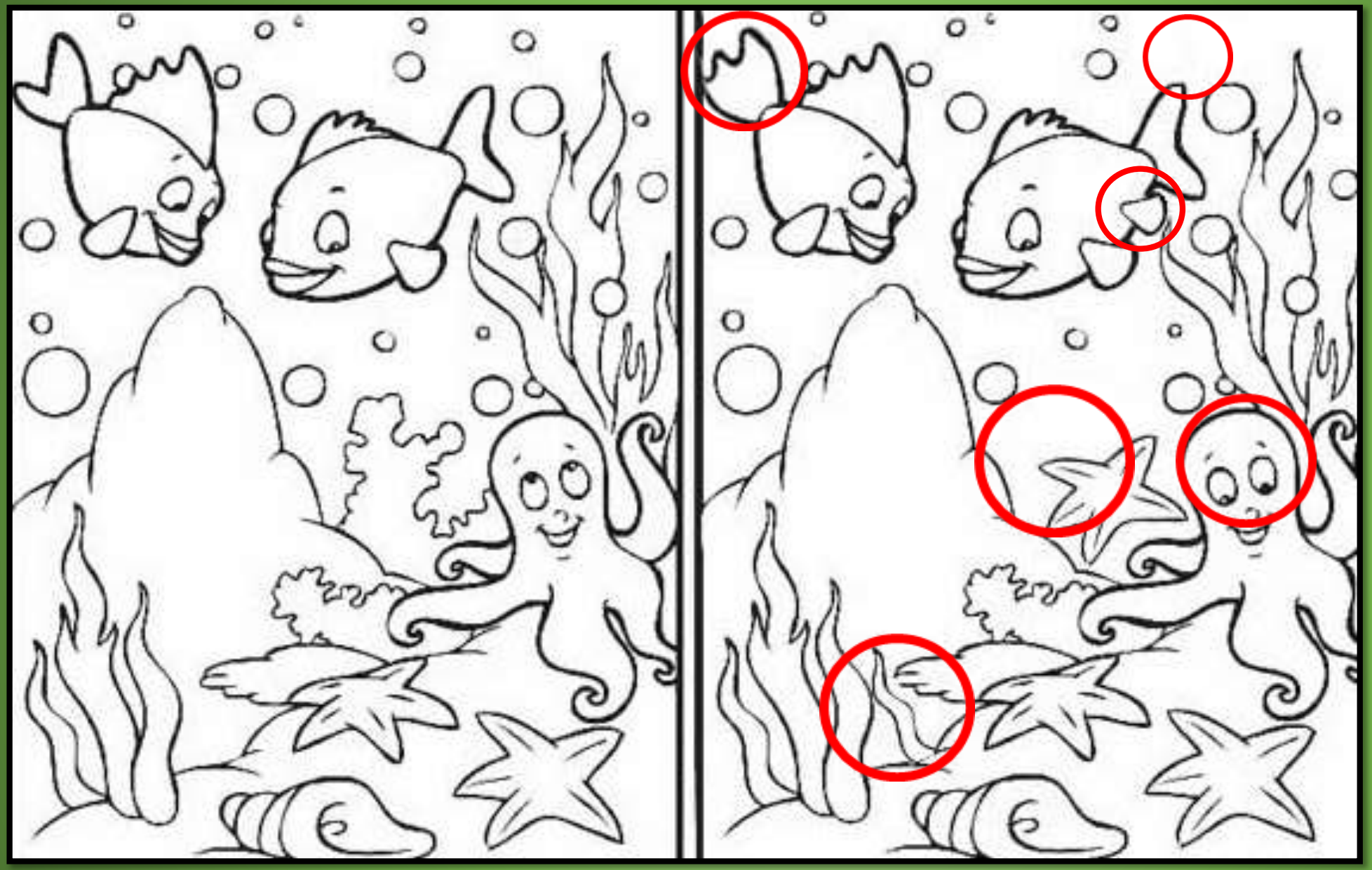

6

Найдите отличия между картинками. Сосчитайте сколько их получилось?

5

Спасибо за внимание